imię i nazwisko | klasa | grupa

Zadanie 1.

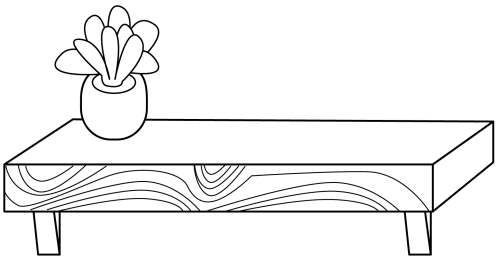

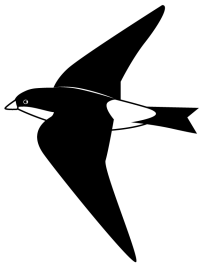

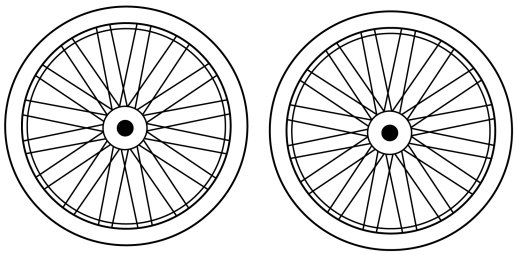

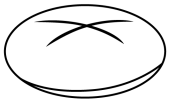

Połącz liniami rysunki z odpowiednimi wyrazami.

bułka

półka

jaskółka

kółka

Zadanie 2.

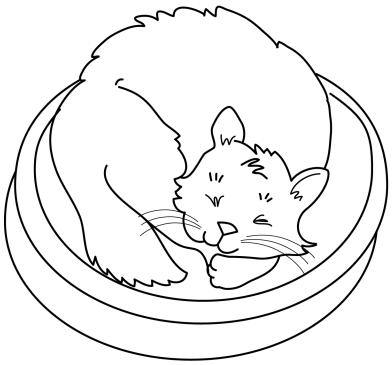

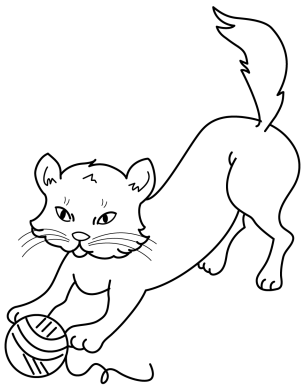

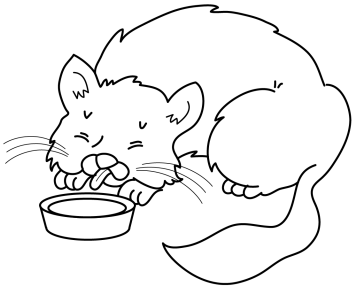

Połącz liniami zdania z odpowiednimi rysunkami.

Kotek pije mleko.

Kotek smacznie śpi.

©Grupa MAC S.A.

Zadanie 3.

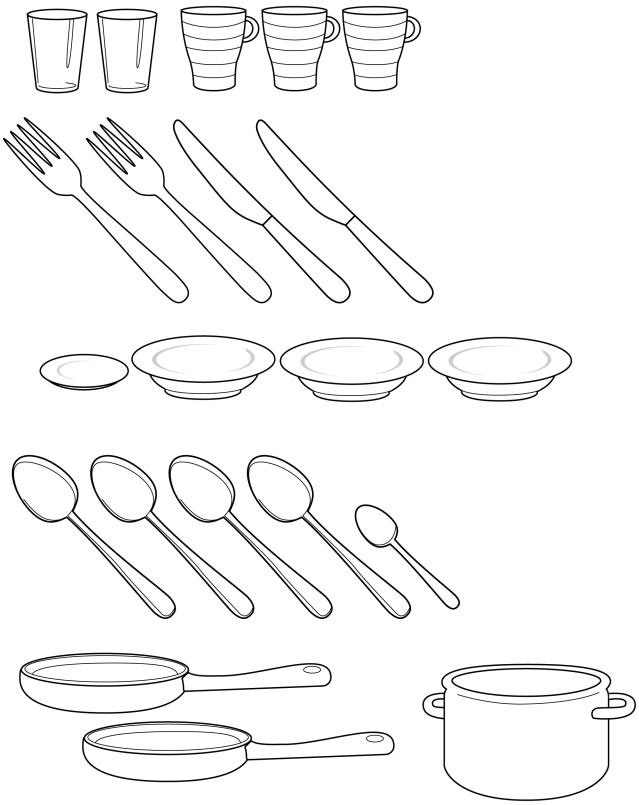

Zapisz działania według wzoru i je oblicz.

$2 + 3 = 5$

Zadanie 4.

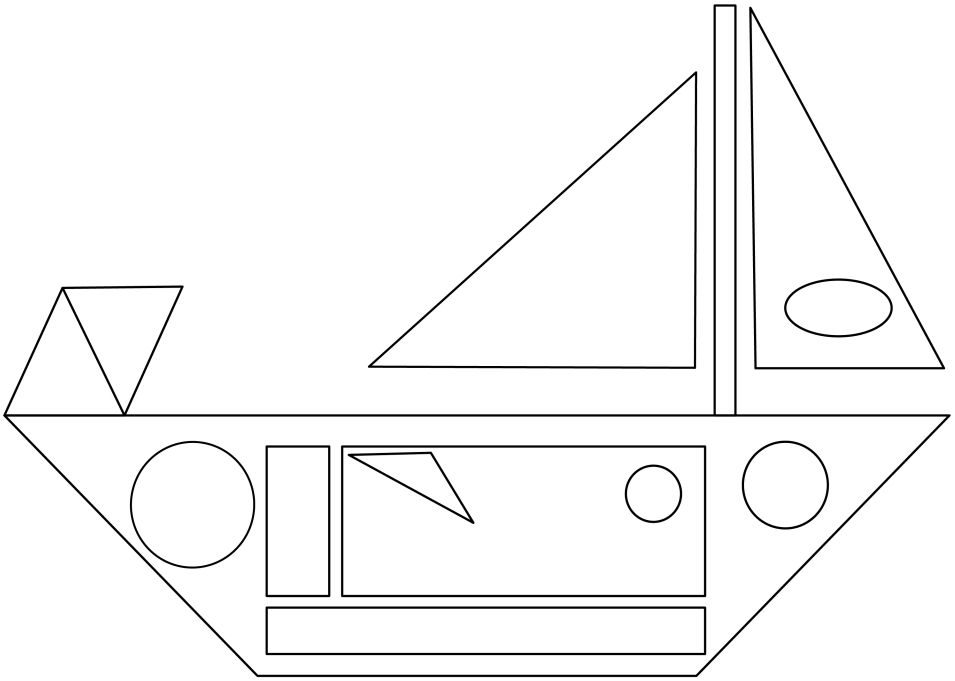

Policz, ile jest na rysunku: trójkątów, prostokątów i kół. Zapisz ich liczby w kratkach.

Liczba trójkątów:

Liczba prostokątów:

Liczba kół:

©Grupa MAC S.A.